24. března 2020 (15. den)

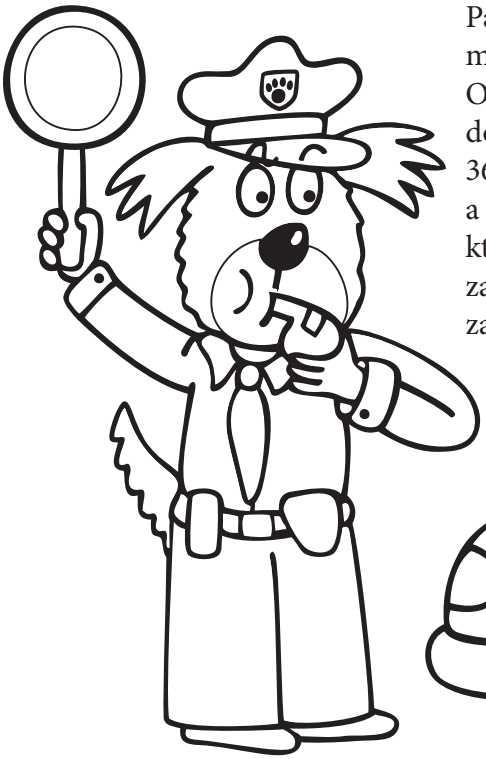

Pan tučňák jel moc rychle. Od policisty dostal pokutu 36 korun. Vybarvi a spočítej mince, které musí za pokutu zaplatit.

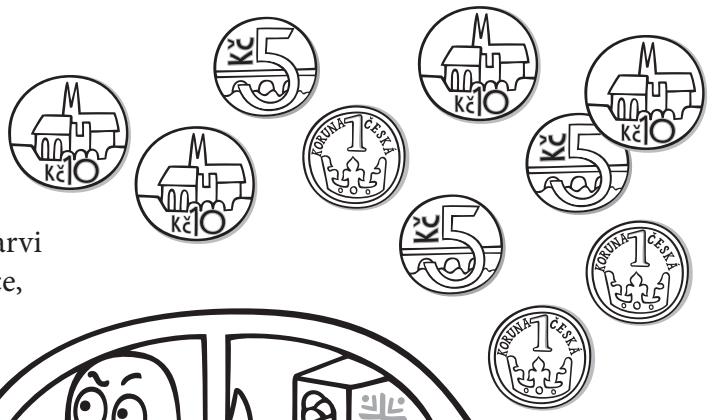

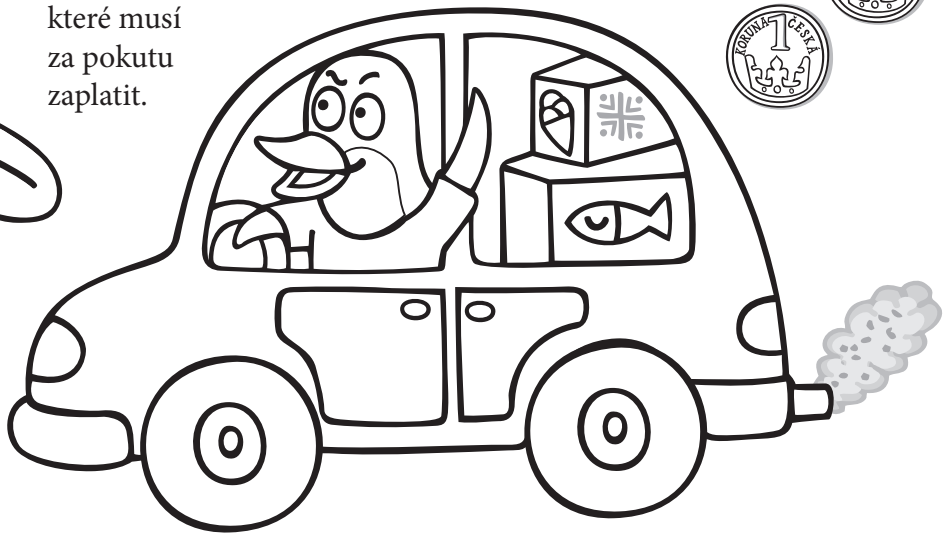

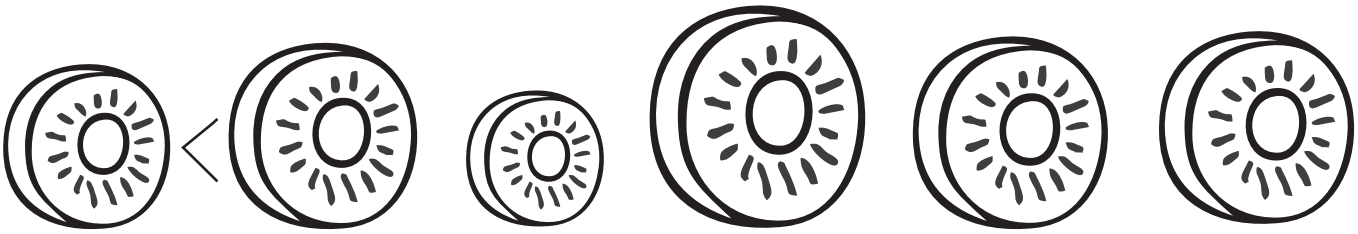

Doplň k pneumatikám správná znaménka < > a =.

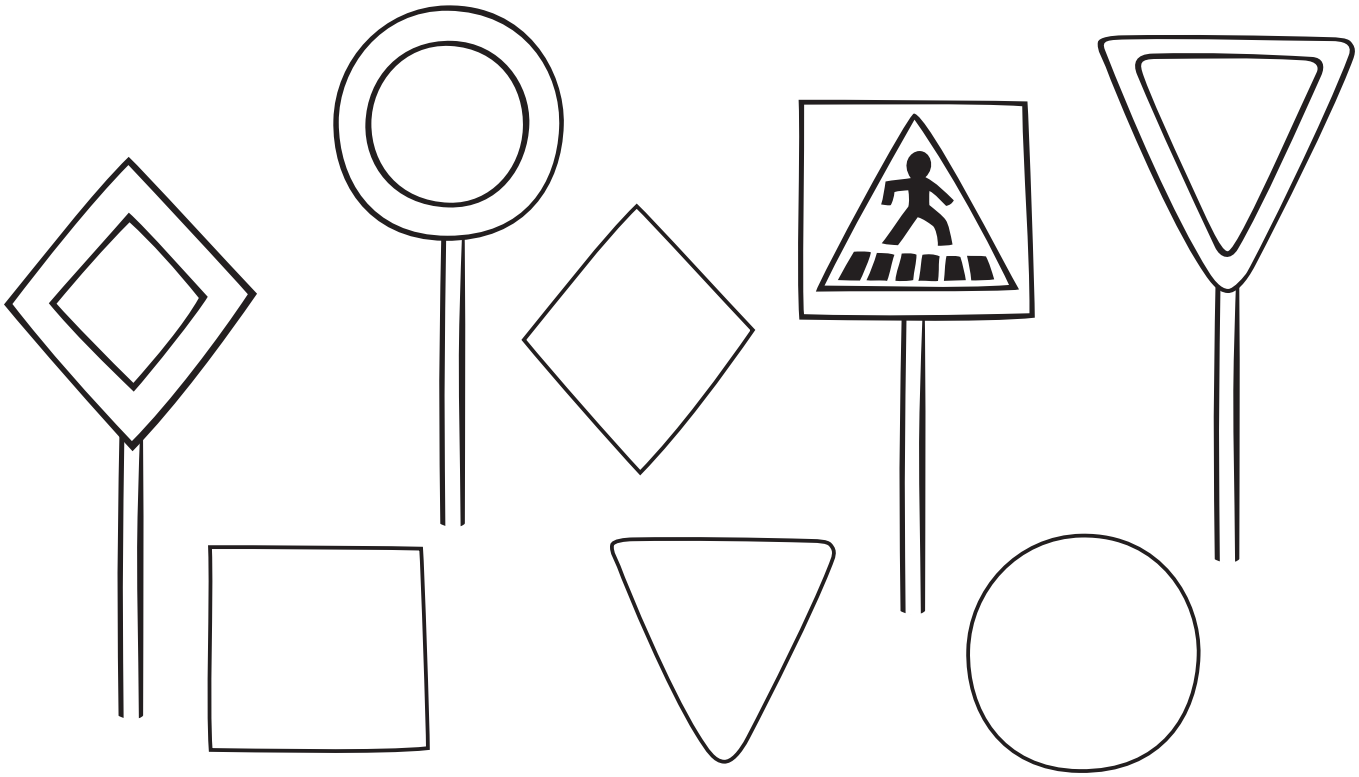

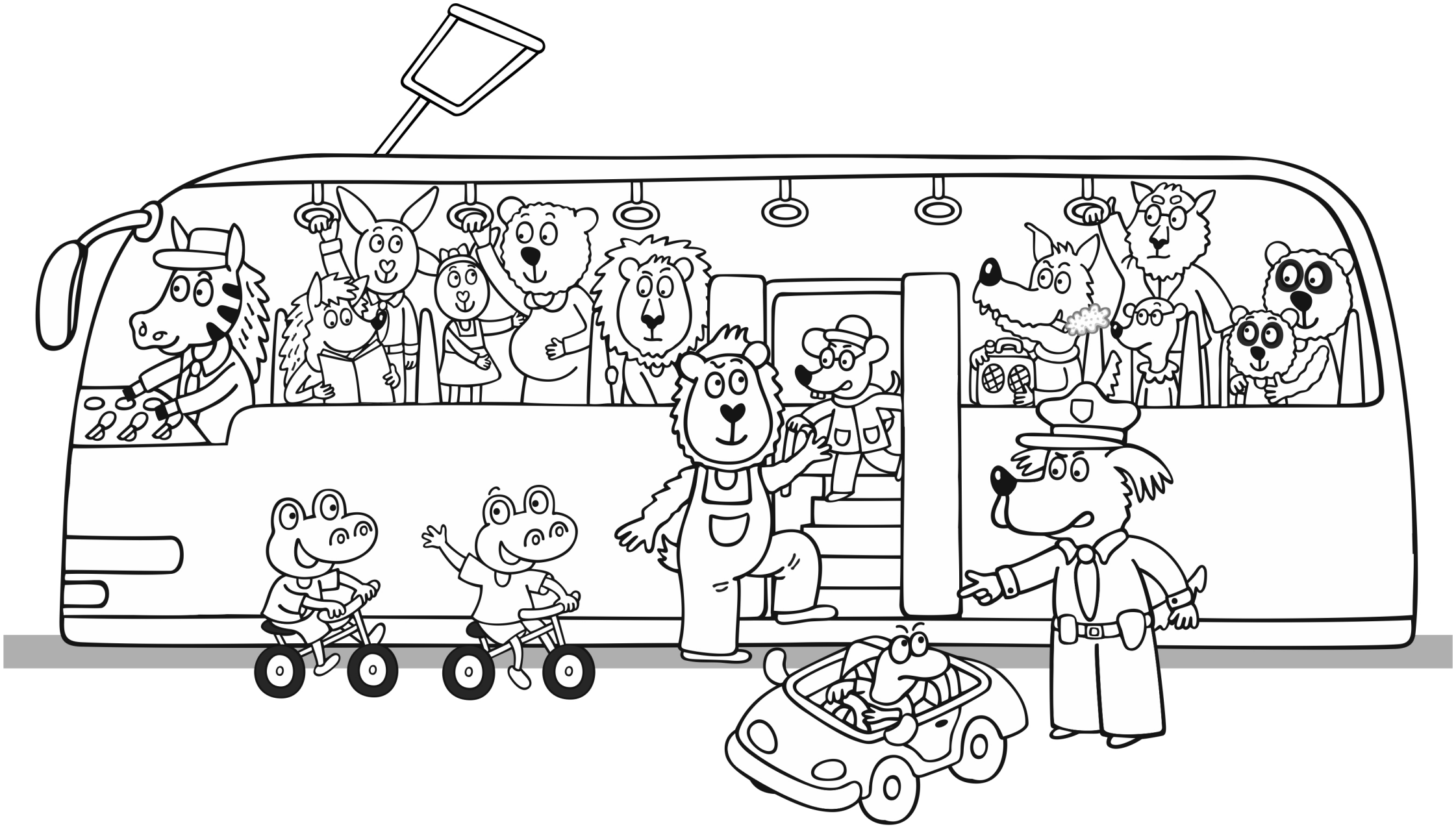

Dopravní značky mají geometrické tvary. Spoj je do dvojic a zkus správně značky vybarvit. Dokážeš pojmenovat značky i tvary?

obchudekvendula.cz

obchudekvendula.cz